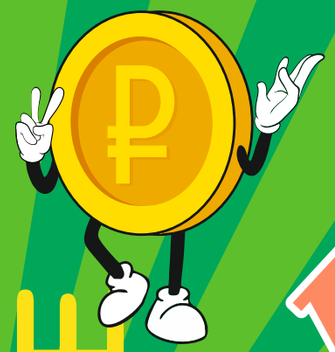

УВЛЕКАТЕЛЬНЫЕ ФИНАНСЫ

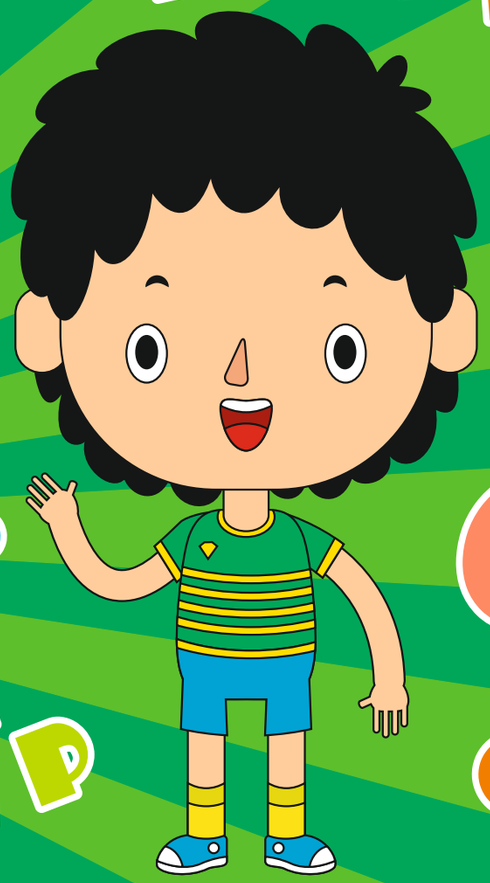

КНИЖКА-РАСКРАСКА

КАК ВОВА РАЗНЫЕ ТОВАРЫ ПОКУПАЛ И СВОИ ДЕНЕЖКИ СЧИТАЛ

Департамент образования и молодёжной политики
Ханты-Мансийского автономного округа-Югры

Бюджетное учреждение высшего образования
Ханты-Мансийского автономного округа-Югры
«Сургутский государственный университет»

Региональный ресурсный центр
повышения уровня финансовой грамотности населения
Ханты-Мансийского автономного округа-Югры

УВЛЕКАТЕЛЬНЫЕ ФИНАНСЫ

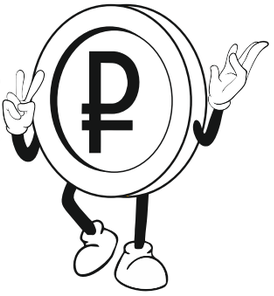

КНИЖКА РАСКРАСКА

ДЛЯ ДЕТЕЙ

Материалы подготовлены Региональным ресурсным центром
повышения уровня финансовой грамотности населения Ханты-
Мансийского автономного округа – Югры в рамках реализации
государственной программы Ханты-Мансийского автономного округа -
Югры «Развитие образование», утверждённой Постановлением
Правительства Ханты-Мансийского автономного округа – Югры от
05 октября 2018 года № 338-п (План мероприятий «дорожная карта»
по повышению уровня финансовой грамотности населения
Ханты-Мансийского автономного округа – Югры на 2019 год)
при поддержке Департамента образования и молодежной политики
Ханты-Мансийского автономного округа – Югры.

Книжка-раскраска
«Как Вова разные товары покупал и свои денежки считал»:
книжка-раскраска для детей дошкольного возраста. –
Сургутский гос.ун-т. – Сургут:
ООО «Печатный мир г. Сургут», 2019. – 12 страниц.

Книжка-раскраска для детей дошкольного возраста
«Как Вова разные товары покупал и свои денежки считал»
предназначена для распространения среди дошкольных
образовательных учреждений Ханты-Мансийского автономного округа –
Югры в целях реализации Стратегии повышения
финансовой грамотности в Российской Федерации.

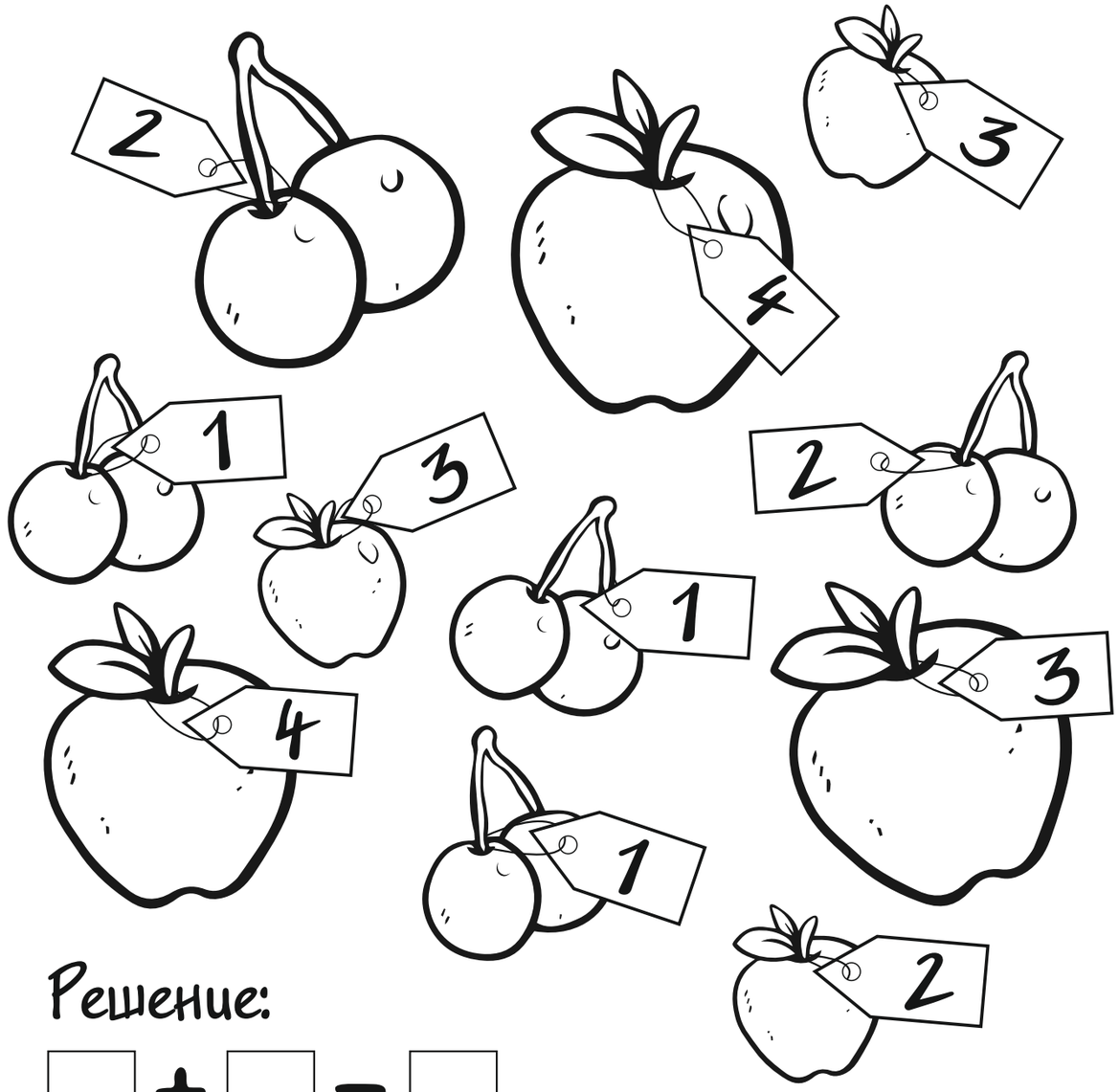

У Вовы было 8 монет.
Сколько фруктов
он сможет купить?

Решение:

□ + □ = □

□ + □ + □ = □

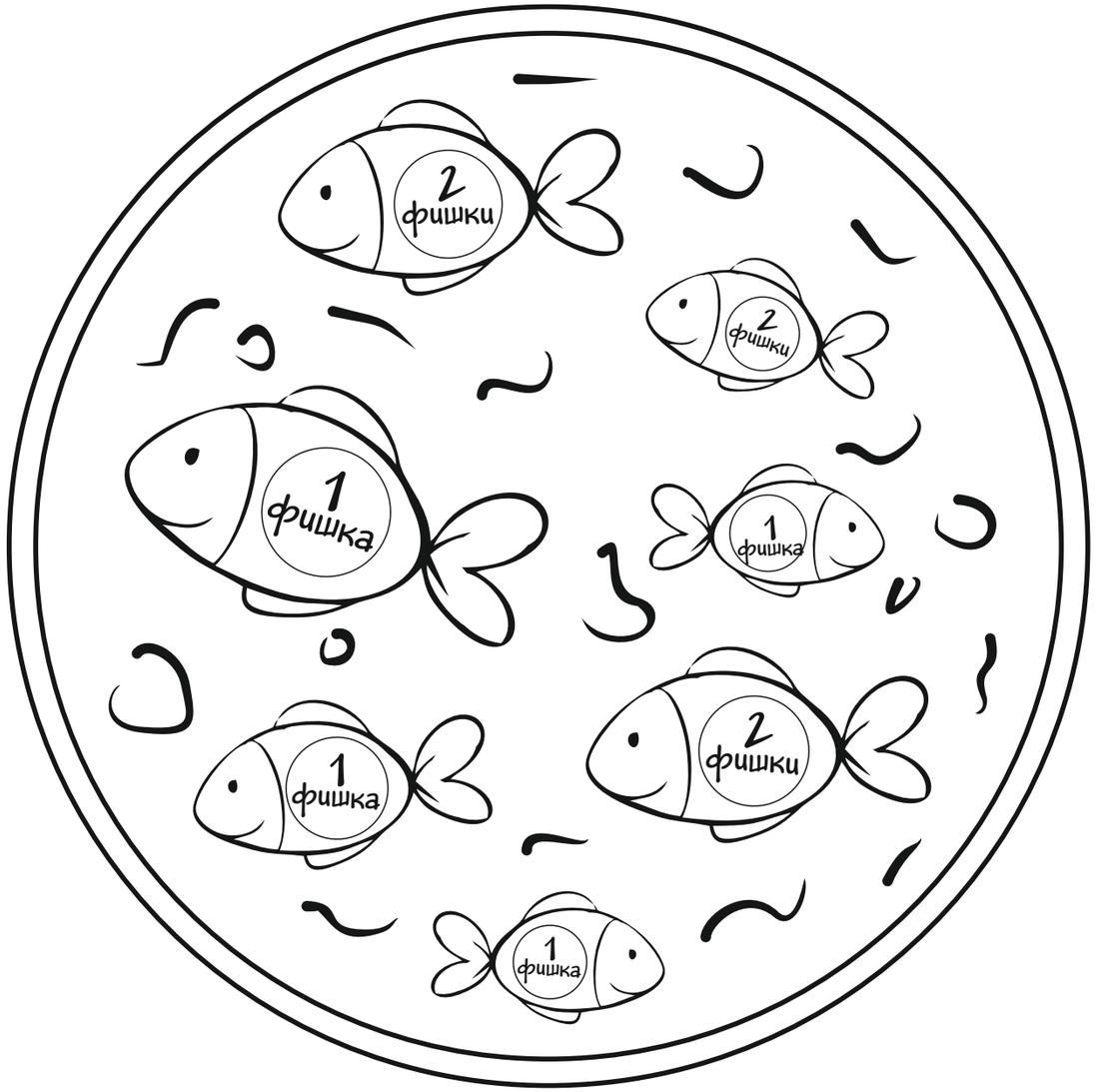

Вова с папой в развлекательном центре играли в игровом автомате "Аквариум". За каждую рыбку они получали фишки. Посчитай, сколько фишек заработали?

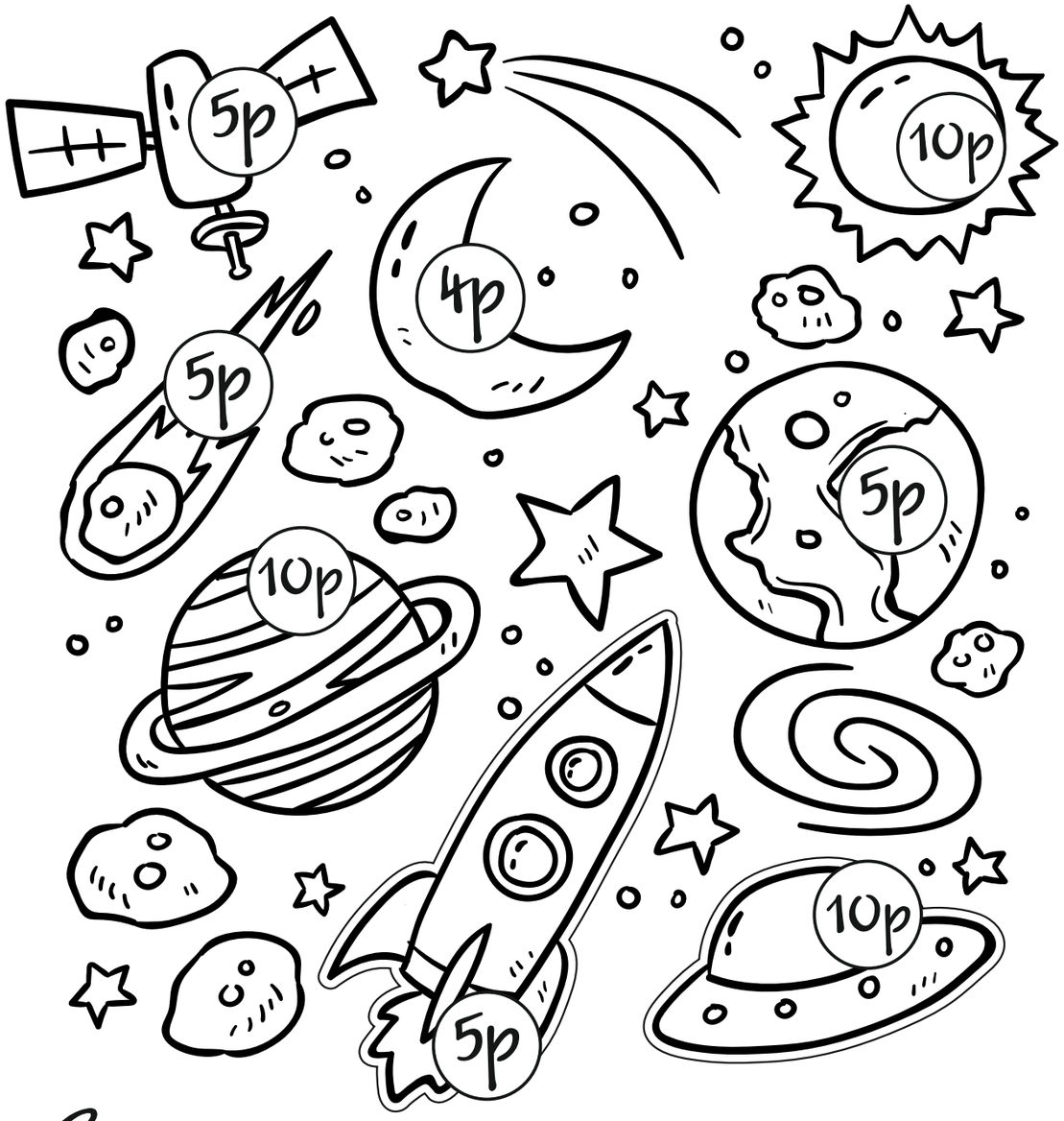

Вова с семьей ходили в планетарий. После покупки билетов, мальчику дали 10 монет по 5 рублей на наклейки. Сколько наклеек он сможет купить?

Решение:

□ + □ = □

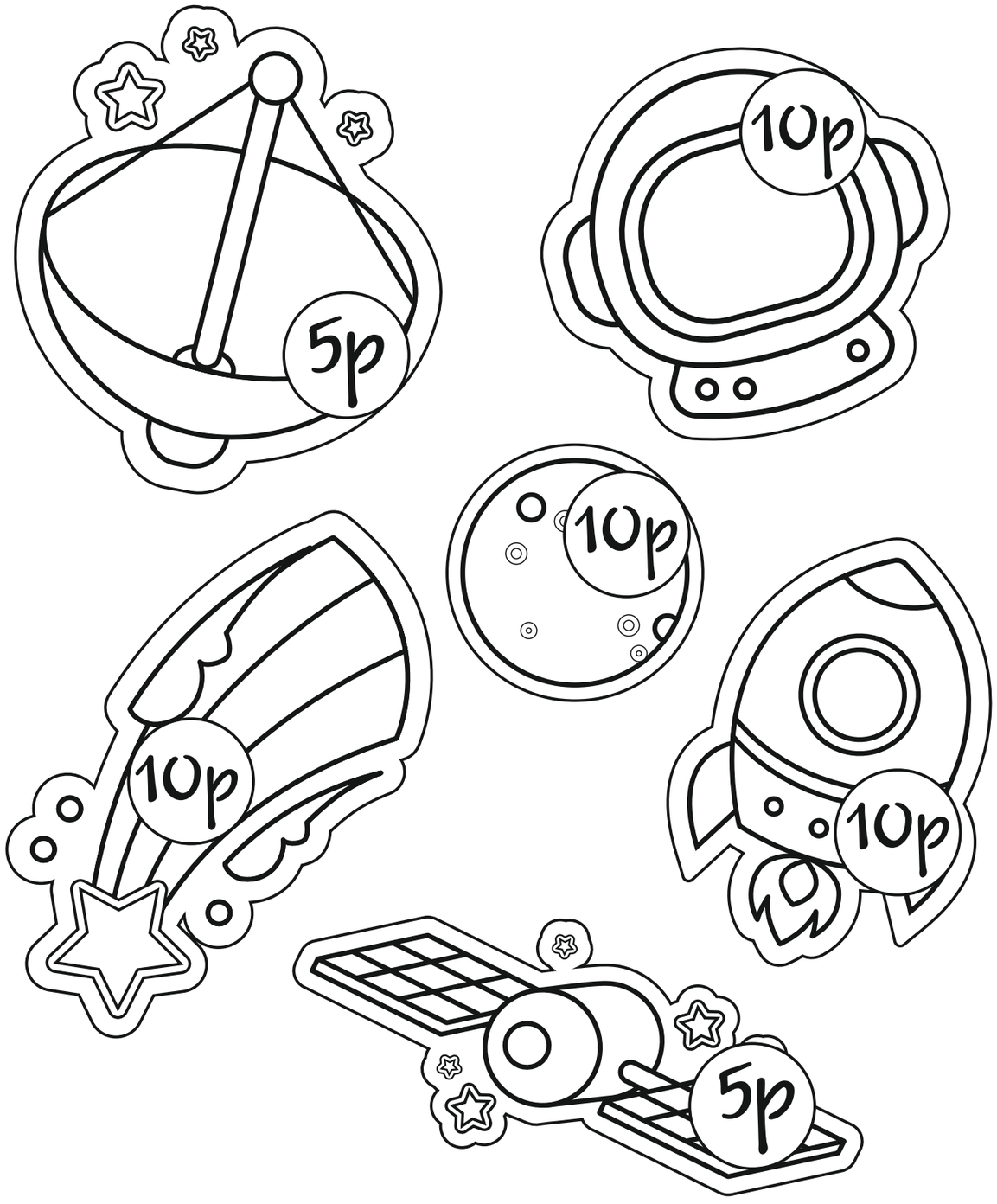

После похода по планетарию родители дали Вове еще 5 монет по 10 рублей на наклейки. Обведи наклейки, которые купит Вова.

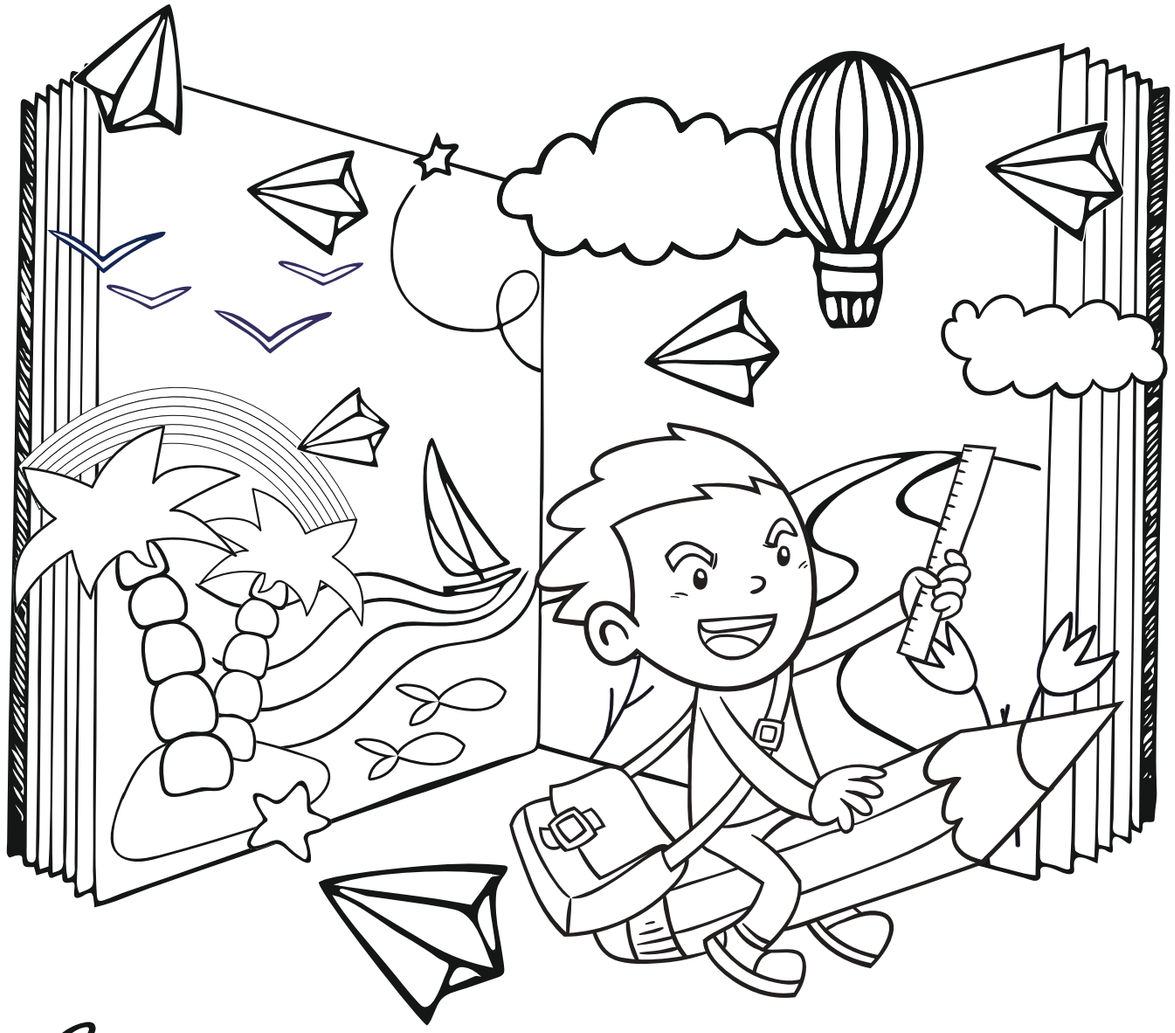

На один бумажный самолетик нужен один лист цветной бумаги. Один листок стоит 1 монетку. Сколько монет было у Вовы?

Решение:

□ + □ + □ + □ + □ + □ = □

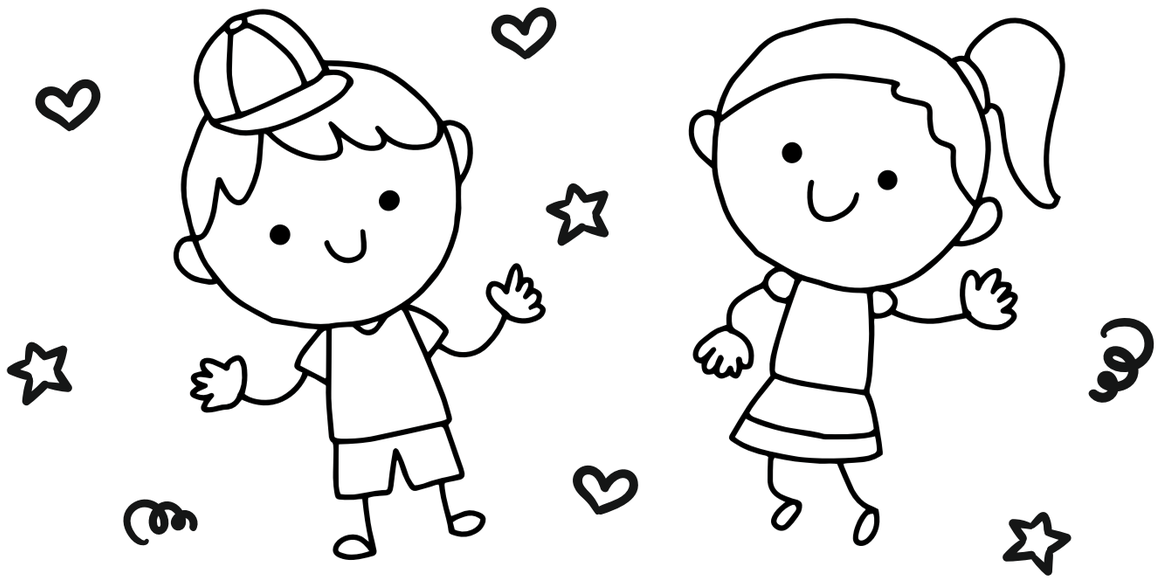

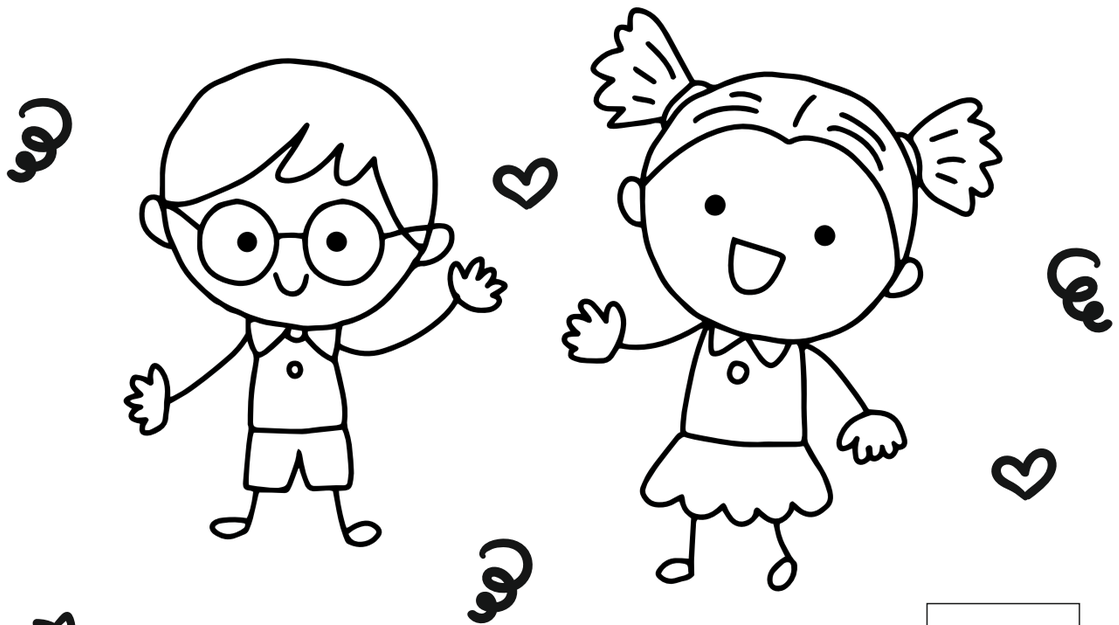

Вова пошел гулять и встретил своих друзей! Сколько друзей у Вовы?

Ответ:

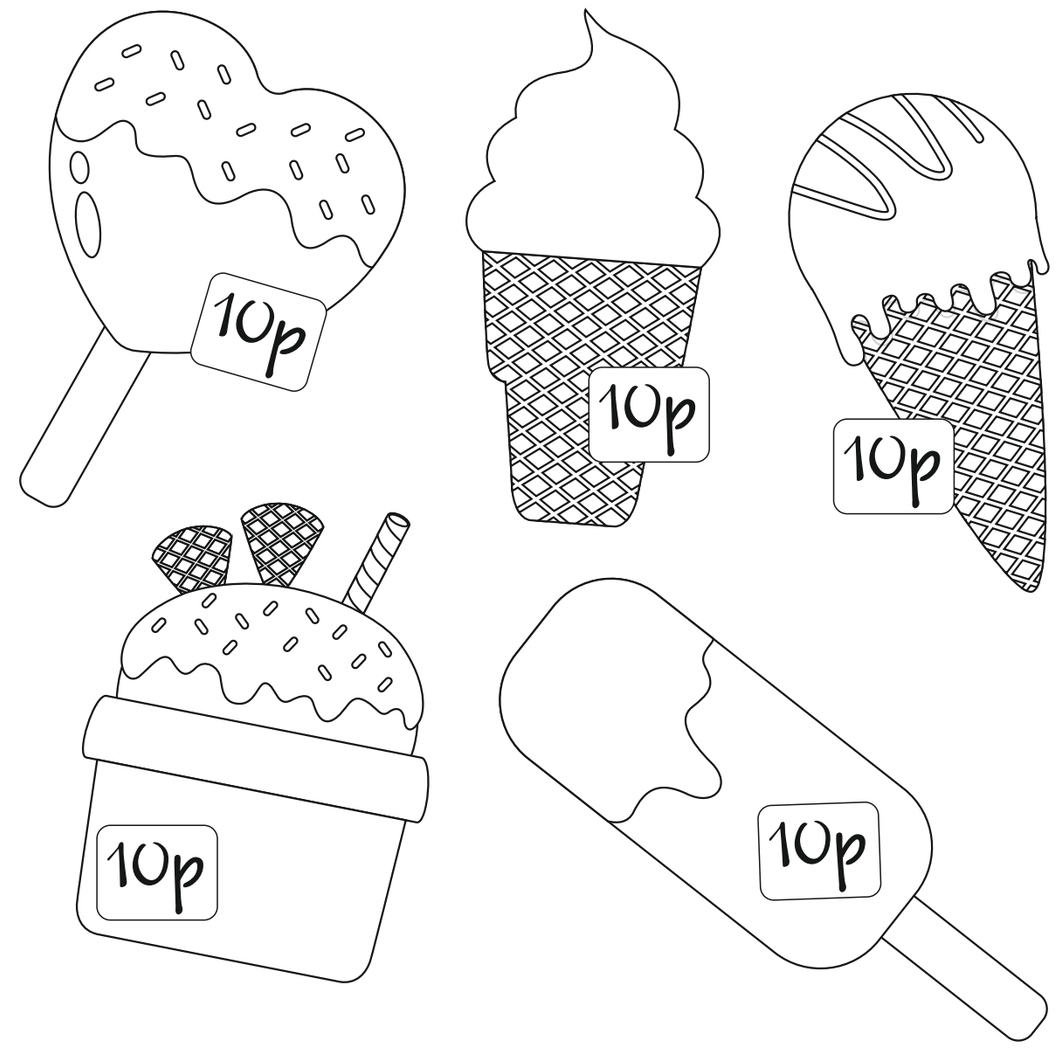

У Вовы было 50 рублей.
Он захотел угостить друзей.
Каждое мороженое стоит 10 рублей.
Хватит ли у него денег
на мороженое себе и друзьям?

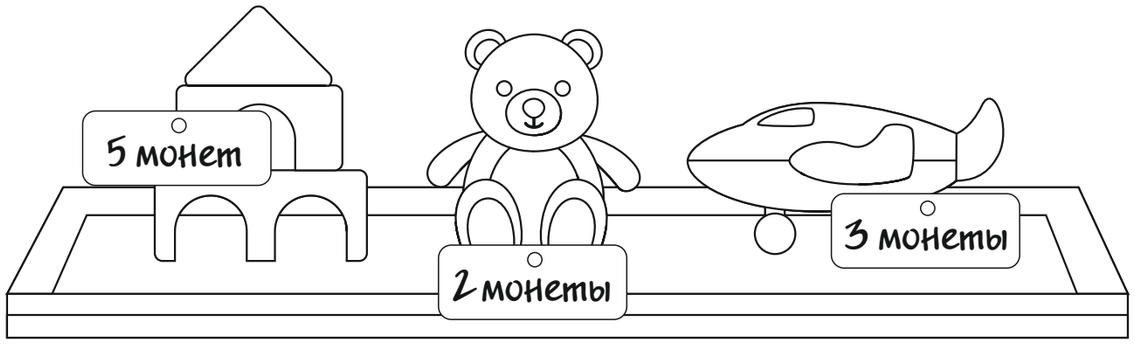

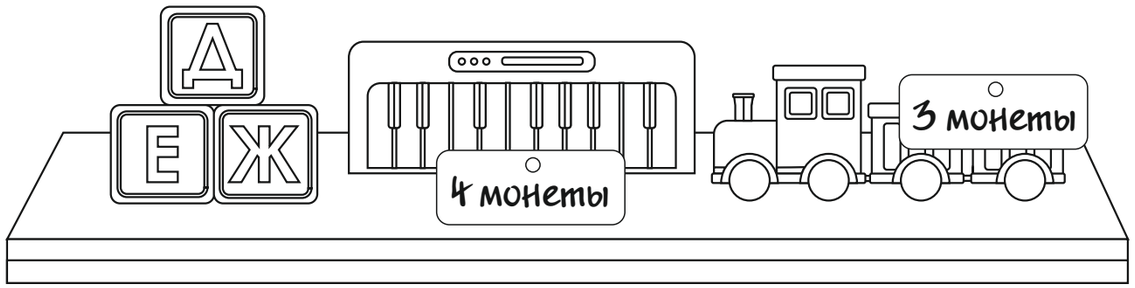

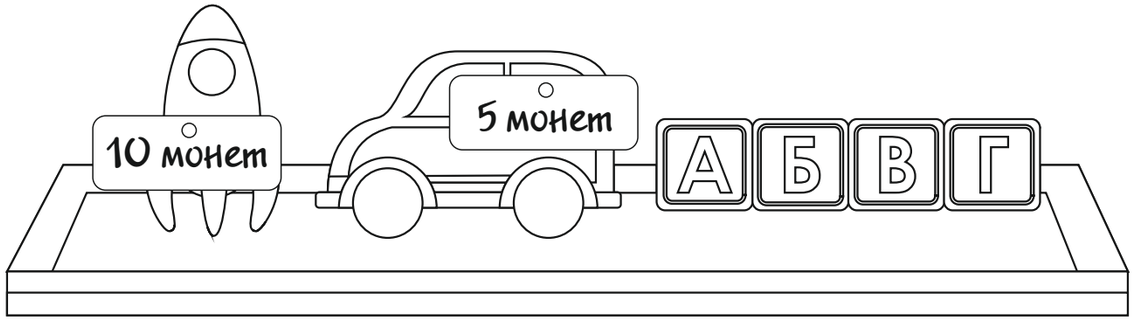

Вова пришел в магазин игрушек выбрать подарок для друга.
Обведи игрушки, которые он сможет купить за 10 монет.

У Вовы были монетки.

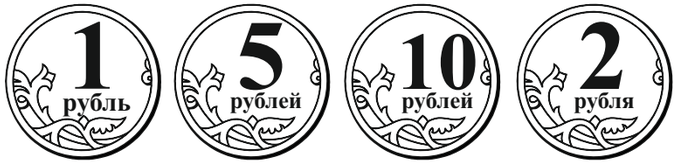

Соедини линиями монеты со сладостями, которые можно на них купить

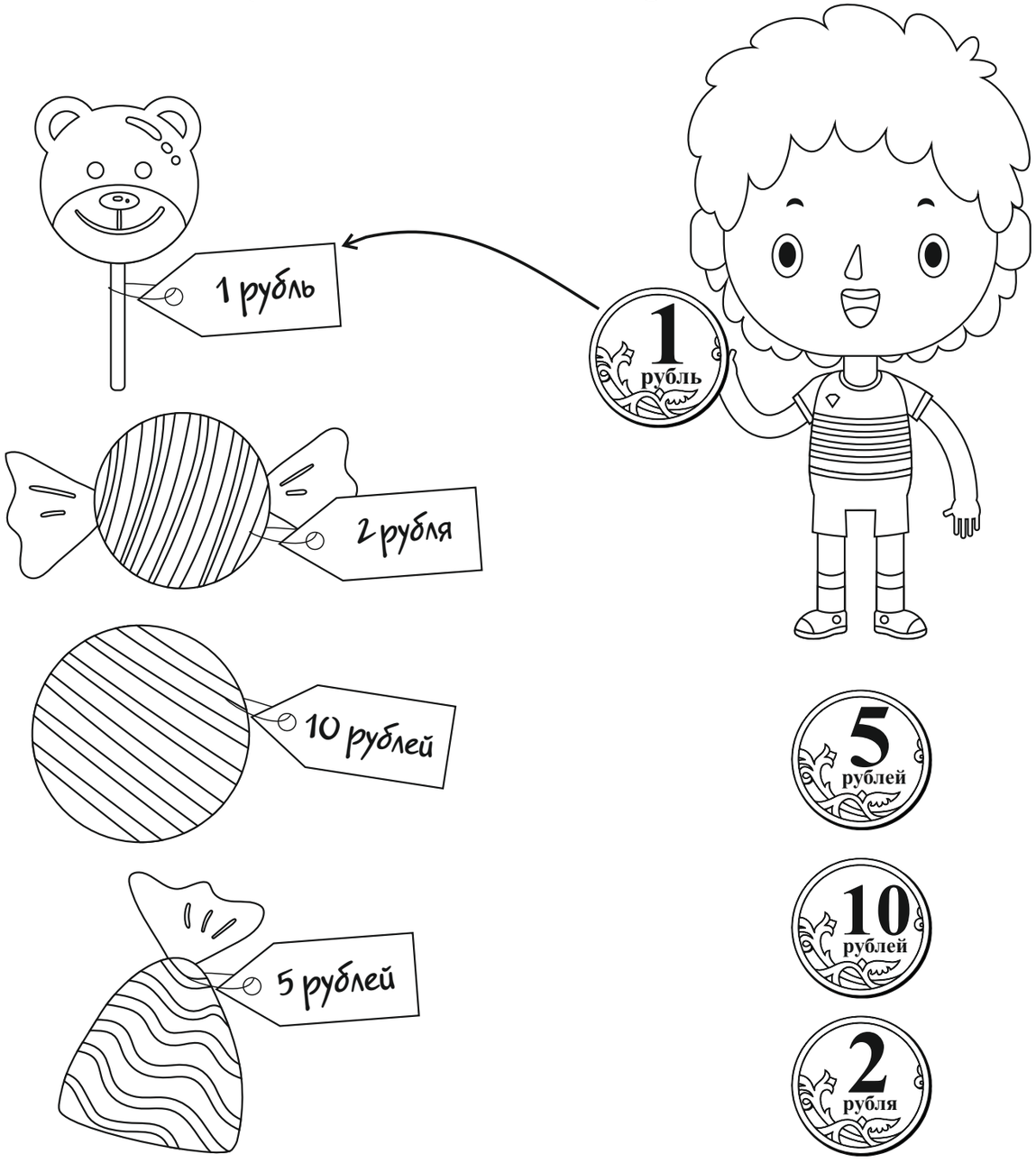

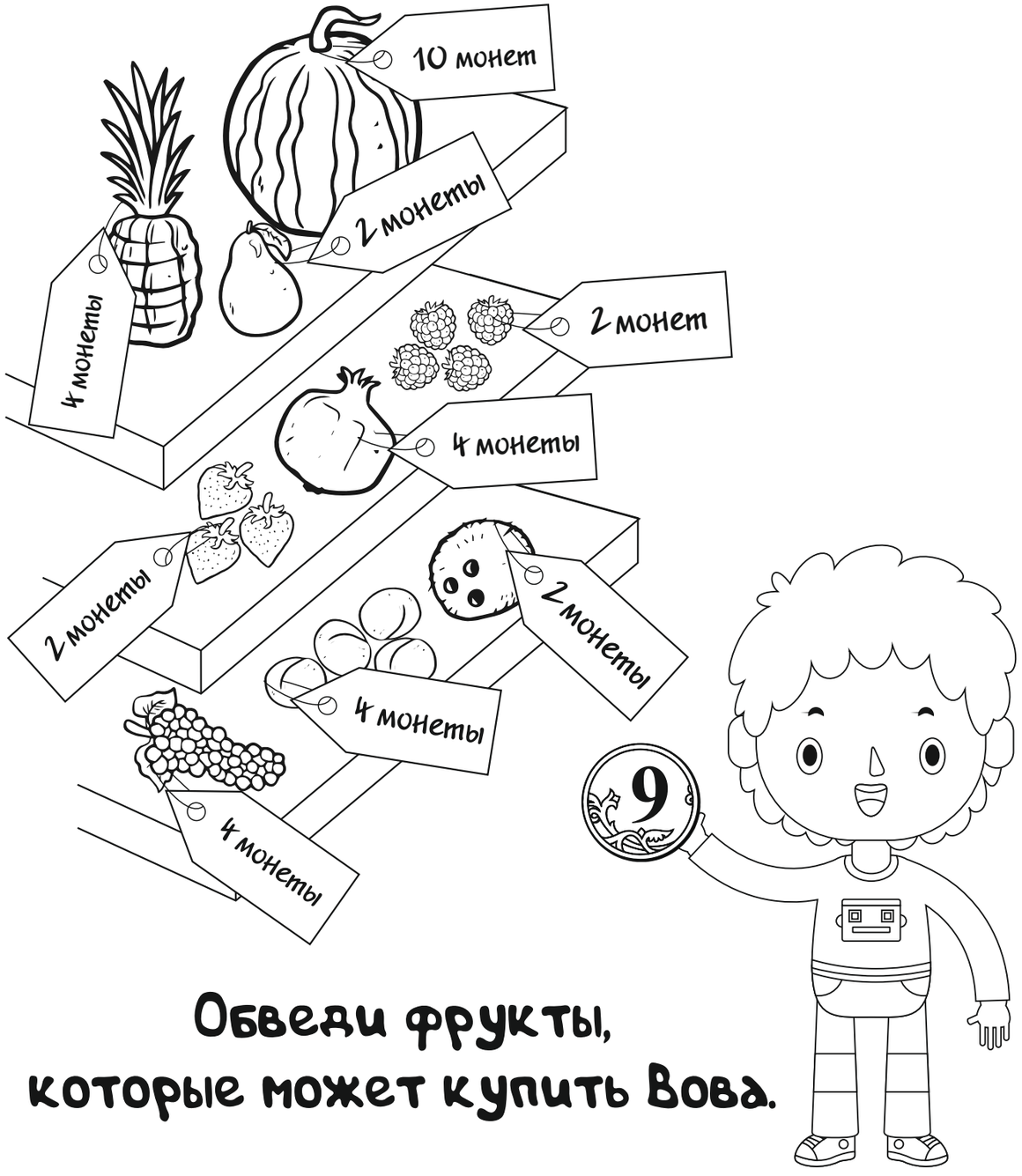

Вова пошел в магазин.
У него было 9 монет.

Обведи фрукты,
которые может купить Вова.